CONTANDO OBJETOS HASTA 30 - HOJA 1A

Estos objetos se han puesto en grupos de 10. Ayuda a Newton a contarlos.

1) 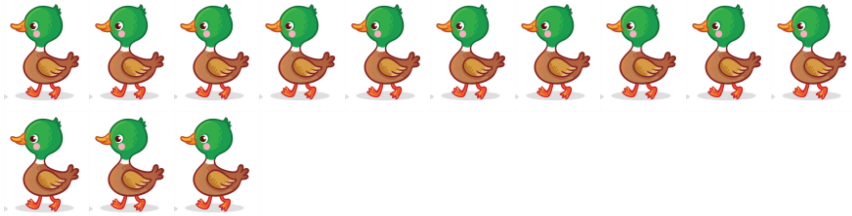 ¿Cuántos hay?

2) 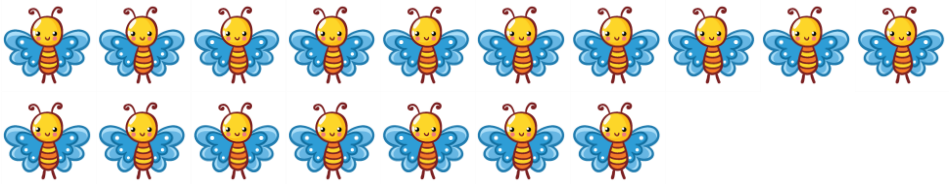 ¿Cuántos hay?

3) 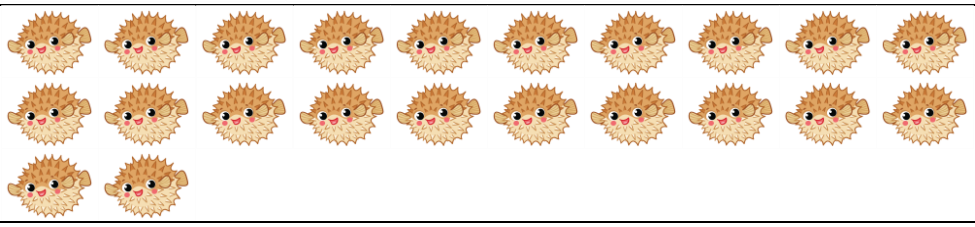 ¿Cuántos hay?

4) 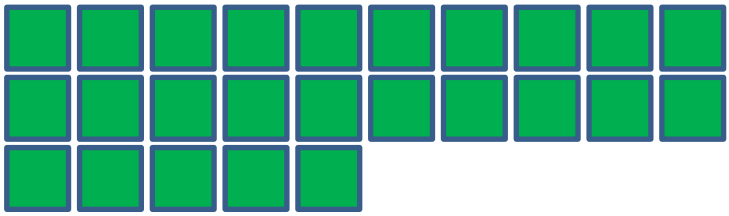 ¿Cuántos hay?

5) 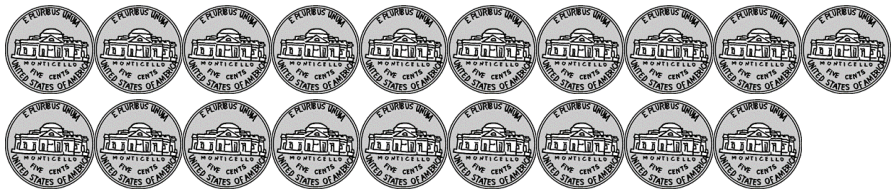 ¿Cuántos hay?

6) 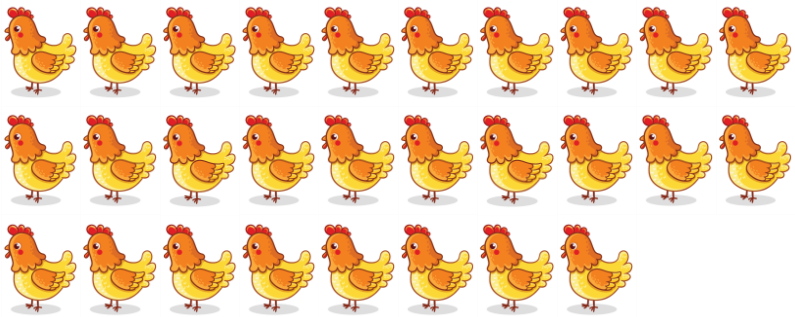 ¿Cuántos hay?

7) 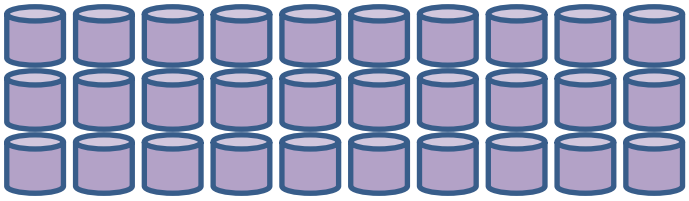 ¿Cuántos hay?

Copyright © MathCenter 2020