CONTANDO OBJETOS HASTA 30 - HOJA 2B

RESPUESTAS

1) 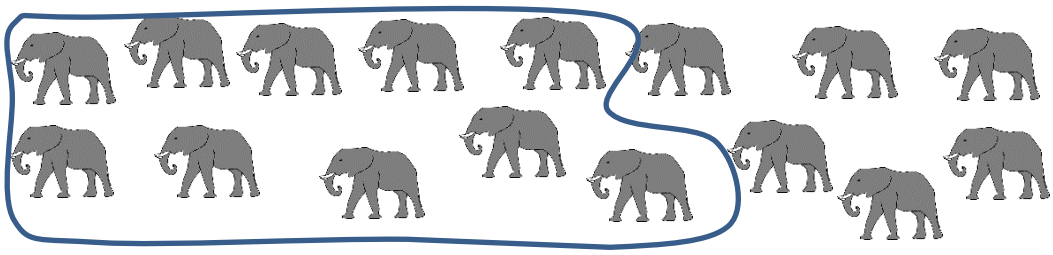

¿Cuántos hay?

16

2) 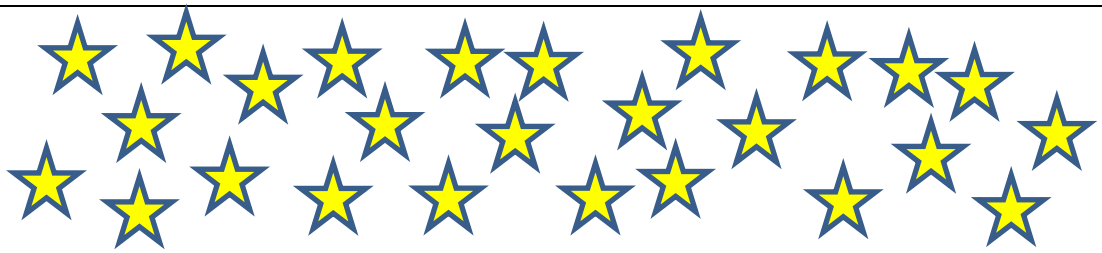

¿Cuántos hay?

26

3) 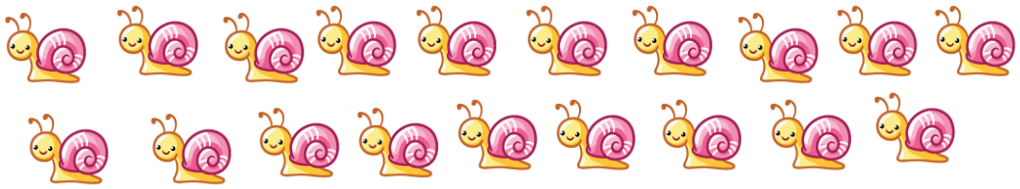

¿Cuántos hay?

21

4) 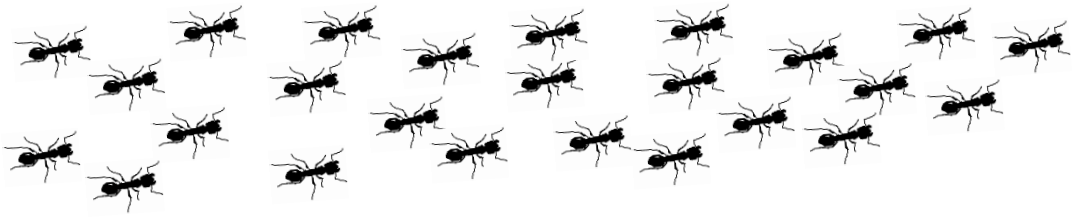

¿Cuántos hay?

25

5) 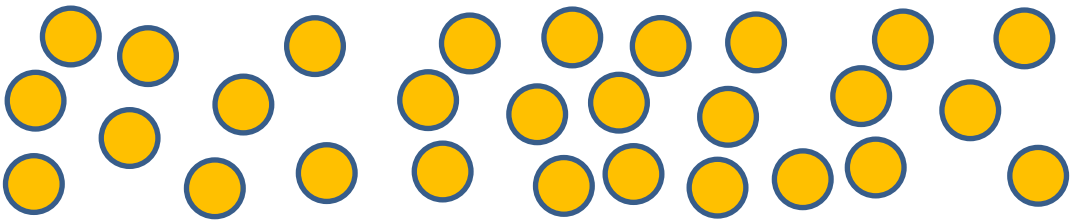

¿Cuántos hay?

28

6) 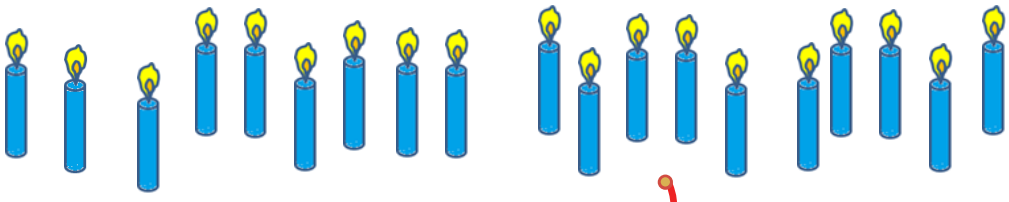

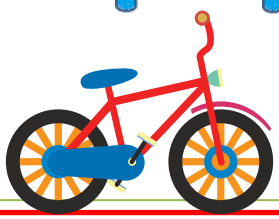

¿Cuántos hay?

19

Copyright © MathCenter 2020