CONTANDO OBJETOS HASTA 50 - HOJA 1A

Estos objetos se han puesto en grupos de 10. Ayuda a Newton a contarlas.

1) 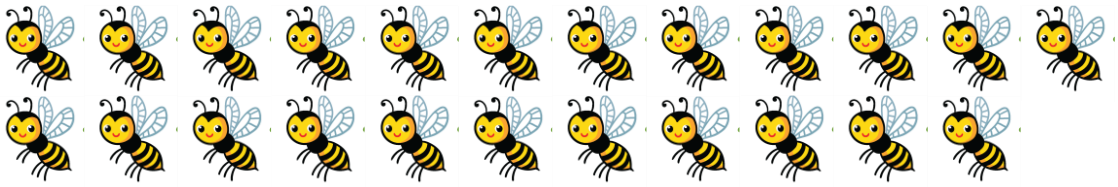

¿Cuántos hay?

2) 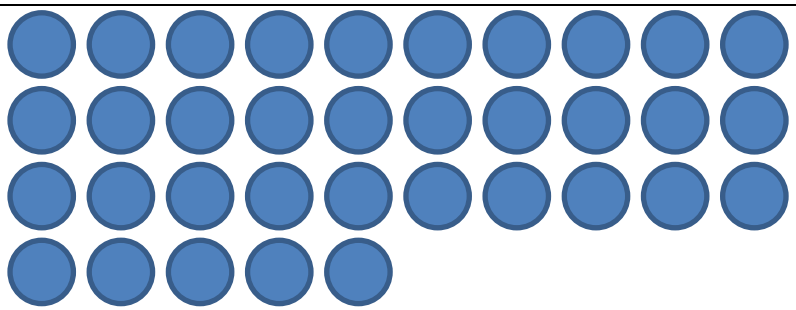

¿Cuántos hay?

3) 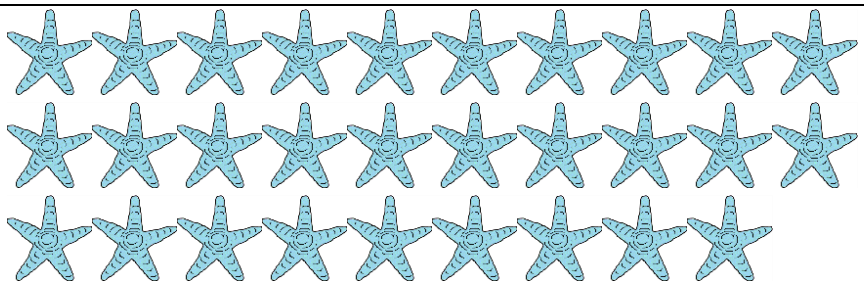

¿Cuántos hay?

4) 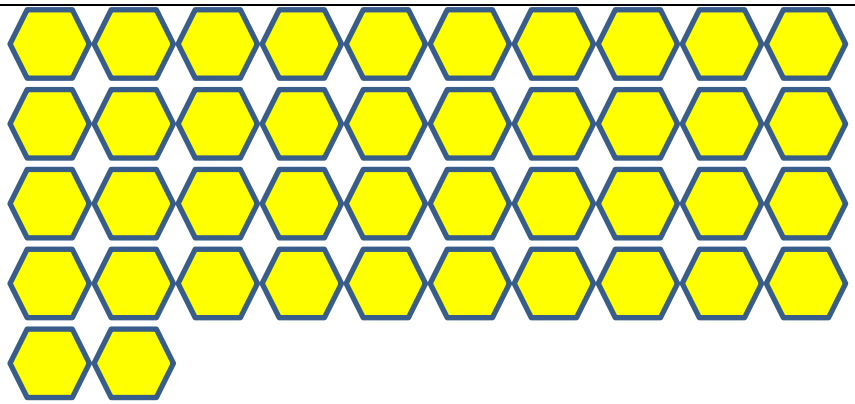

¿Cuántos hay?

5) 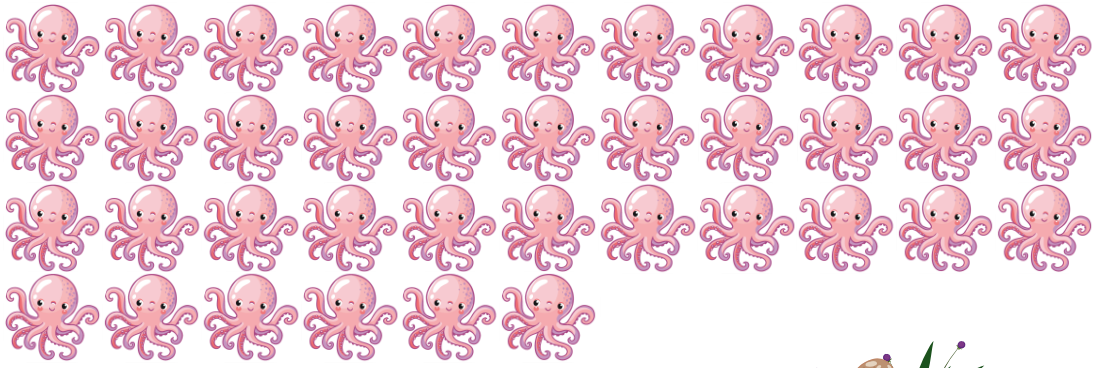

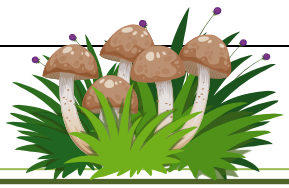

¿Cuántos hay?

Copyright © MathCenter 2020