CONTANDO HASTA 10 - HOJA 10 - RESPUESTAS

¿Cuántos en cada cuadro de decenas?

	Marco de diez	¿Cuántos hay?
1)	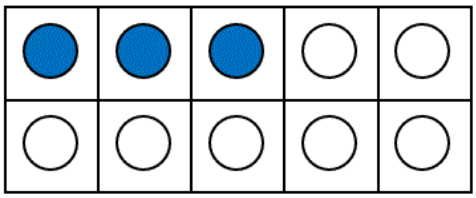	3
2)	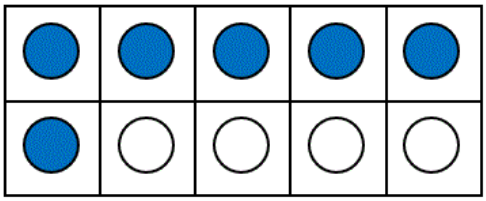	6
3)	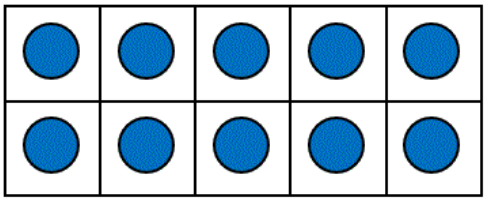	10
4)	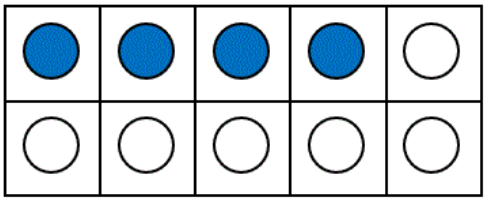	4
5)	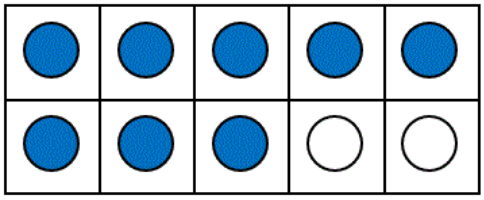	8
6)	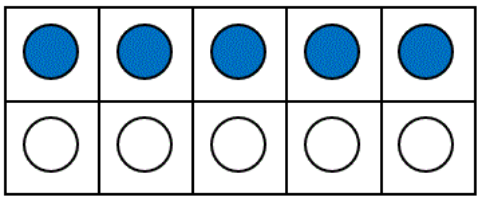	5

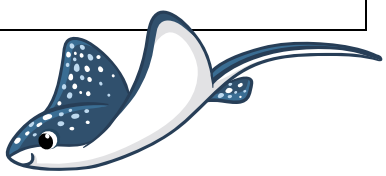

Copyright © MathCenter 2020