CONTANDO HASTA 5 HOJA 2

Cuenta las manchas en Newton, el Tritón Numérico.

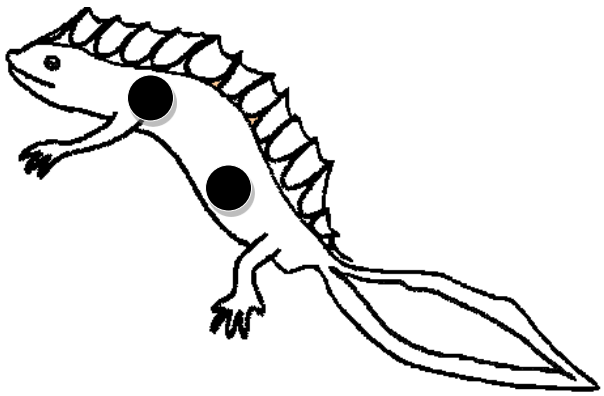

¿Cuántas manchas hay? _____

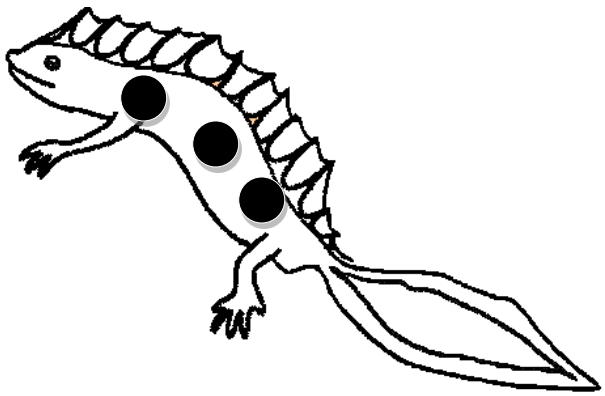

¿Cuántas manchas? _____

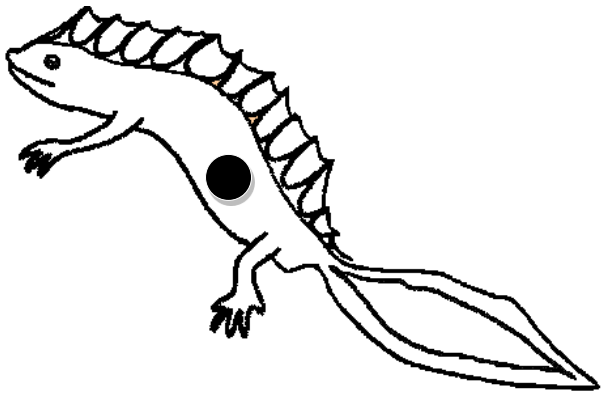

¿Cuántas manchas hay? _____

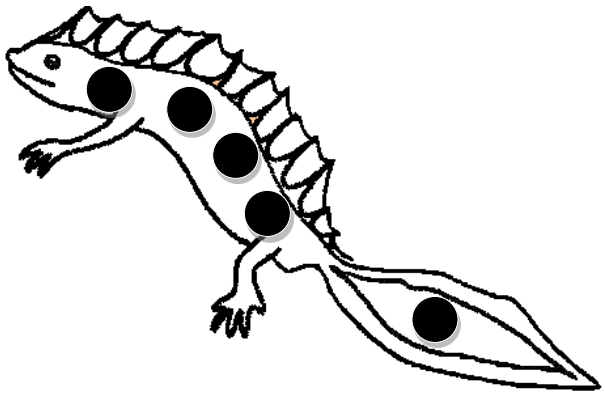

¿Cuántas manchas? _____

Copyright © MathCenter 2020