CONTANDO HASTA 5 HOJA 2

Cuenta las manchas en Newton, el Tritón Numérico.

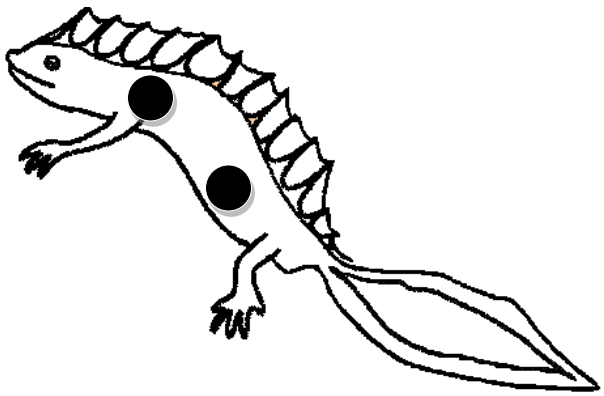

¿Cuántas manchas hay? _____

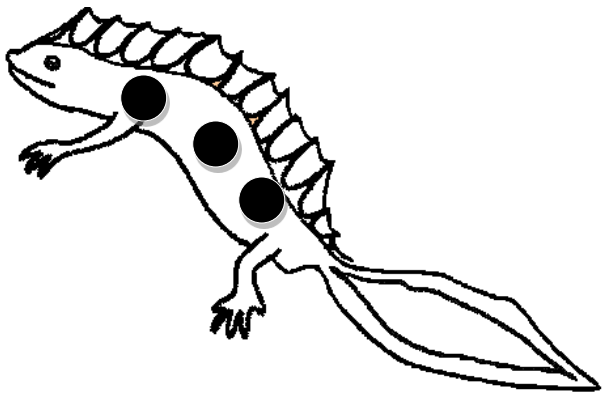

¿Cuántas manchas? _____

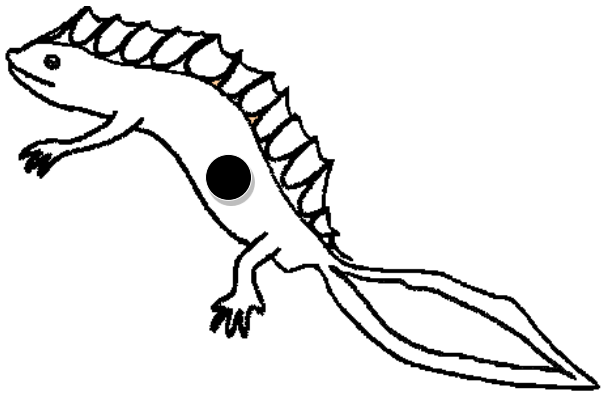

¿Cuántas manchas hay? _____

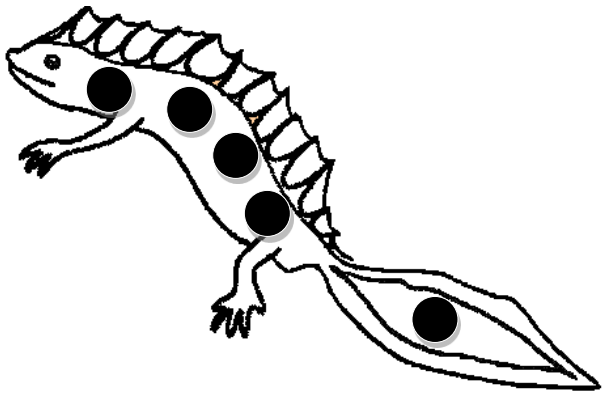

¿Cuántas manchas? _____

Copyright © MathCenter 2020

CONTANDO HASTA 5 HOJA 2 RESPUESTAS

Cuenta las manchas en Newton, el Tritón Numérico.

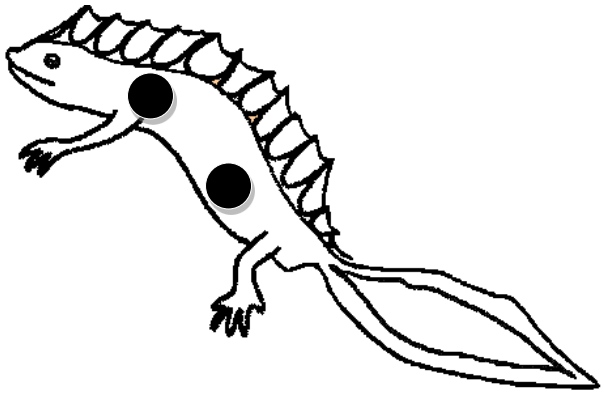

¿Cuántas manchas hay? 2

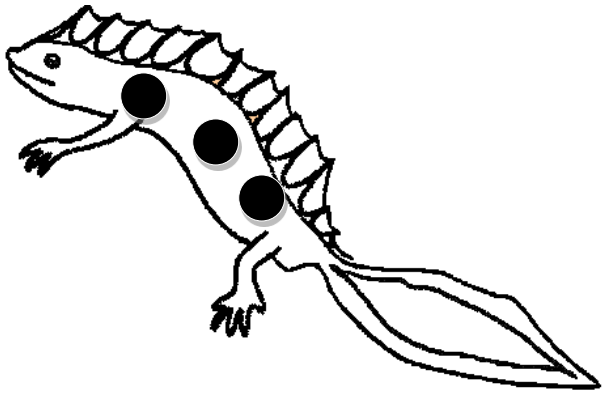

¿Cuántas manchas hay? 3

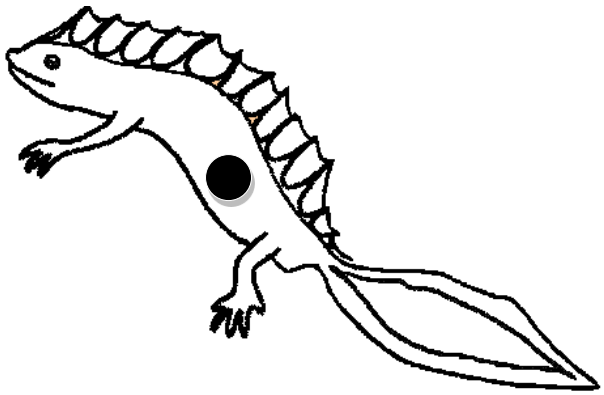

¿Cuántas manchas hay? 1

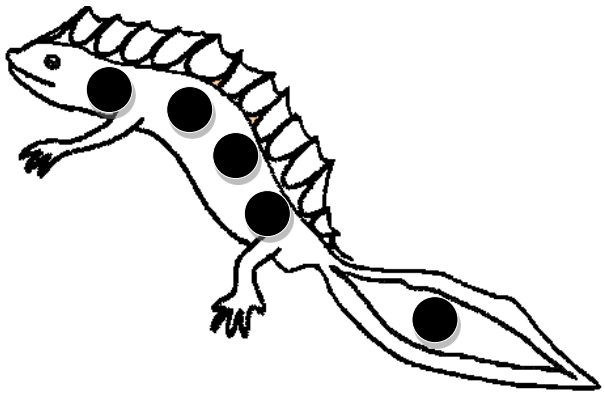

¿Cuántas manchas hay? 5

Copyright © MathCenter 2020