# LÍNEAS NUMÉRICAS HASTA EL 20 HOJA 1

Escribe los números que faltan en las líneas numéricas.

1)

0 1 2 4 6 7 9 10

2)

0 2 3 5 7 8 9

3)

0 1 4 6 8 10

4)

10 11 13 14 16 17 19 20

5)

10 12 13 15 16 18

6)

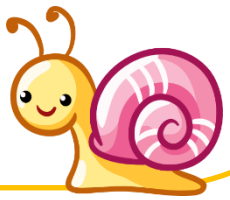

11 12 14 17 19

Copyright © MathCenter 2020