MAYOR, MENOR E IGUAL - HOJA 3

Encierra en un círculo la opción correcta.

1)	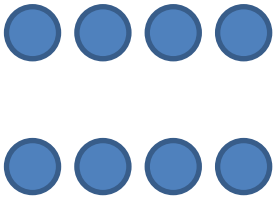	es mayor que> es igual a = es menor que <	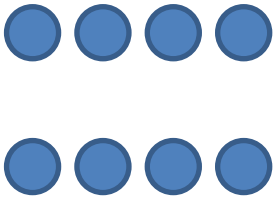
2)	6	es mayor que> es igual a = es menor que <	5
3)	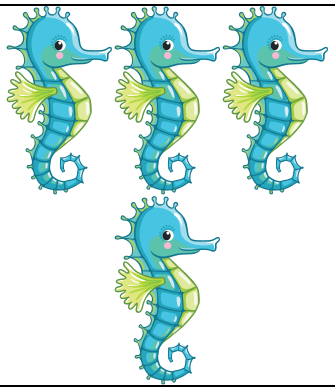	es mayor que> es igual a = es menor que <	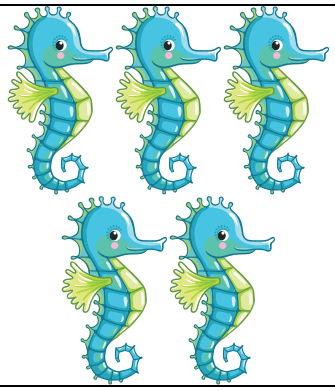
4)	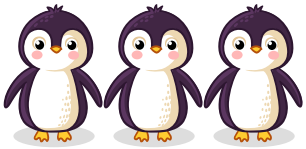	es mayor que> es igual a = es menor que <	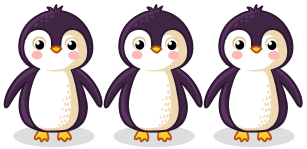
5)	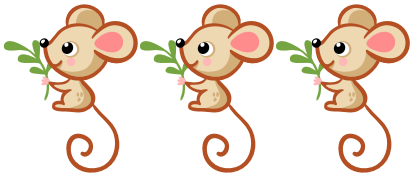	es mayor que> es igual a = es menor que <	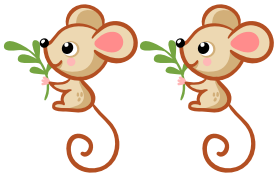
6)	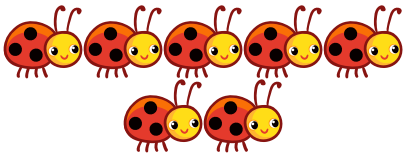	es mayor que> es igual a = es menor que <	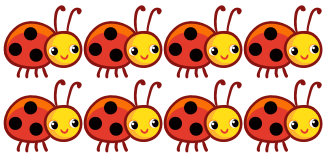

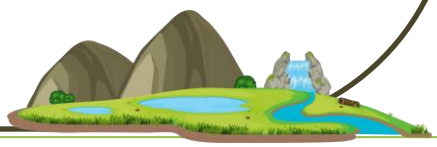

Copyright © MathCenter 2020