CONTANDO DECENAS Y UNIDADES - HOJA 3

Cuenta los globos. Recuerda contar primero las DECENAS, luego las UNIDADES.

1) 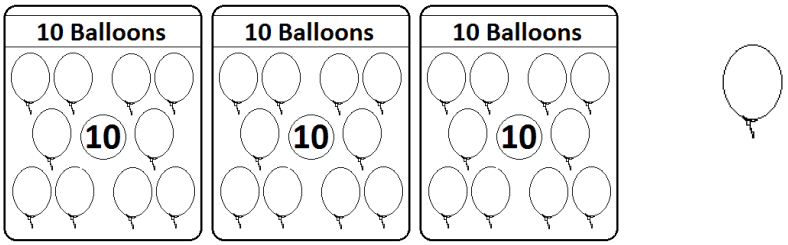

¿Cuántos hay? _____

2) 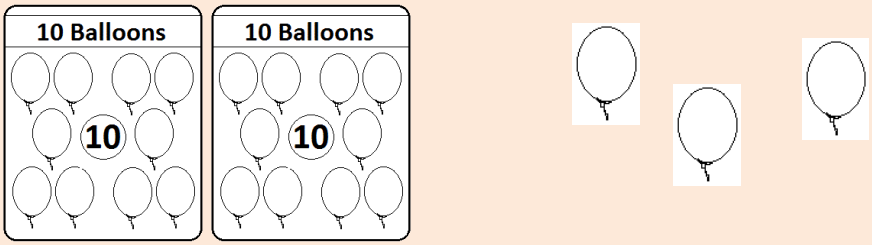

¿Cuántos hay? _____

3) 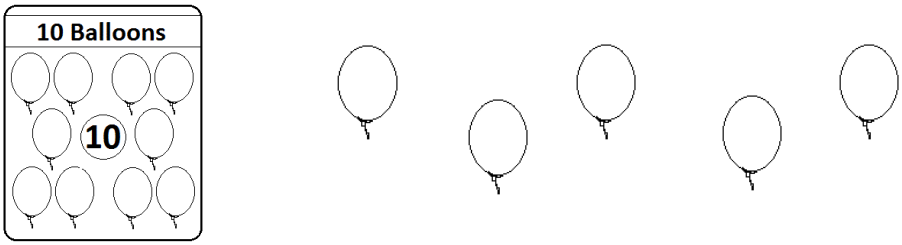

¿Cuántos hay? _____

4) 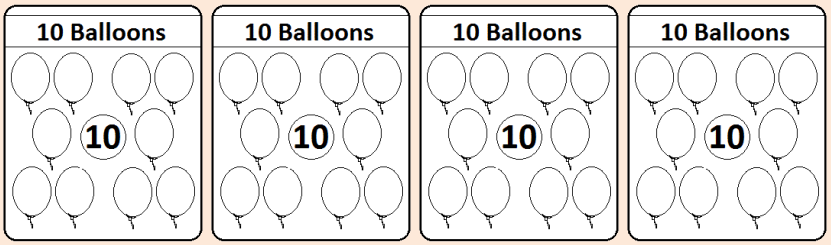

¿Cuántos hay? _____

5) 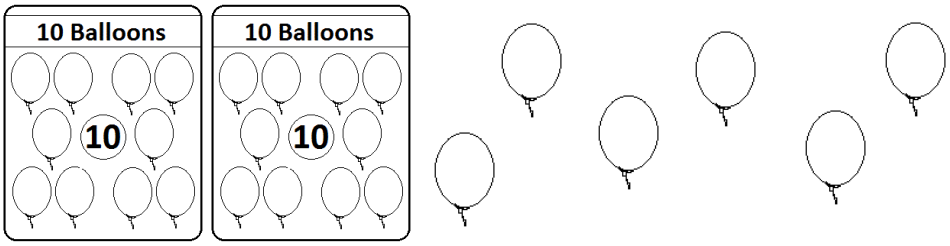

¿Cuántos hay? _____

6) 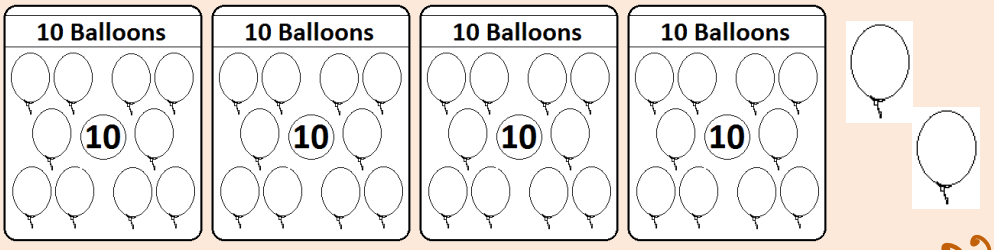

¿Cuántos hay? _____

Copyright © MathCenter 2020

CONTANDO DECENAS Y UNIDADES - HOJA 3 – RESPUESTAS

1) 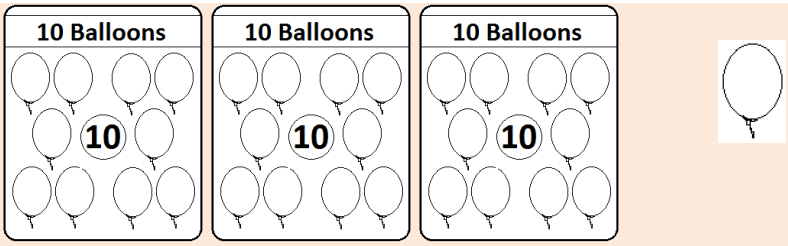

31

2) 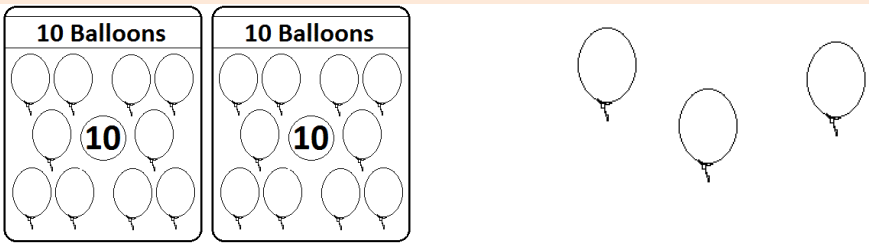

23

3) 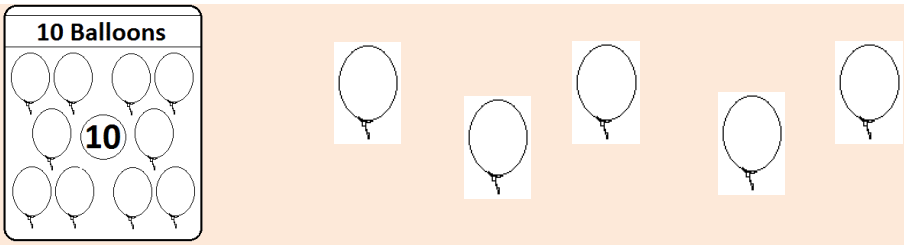

15

4) 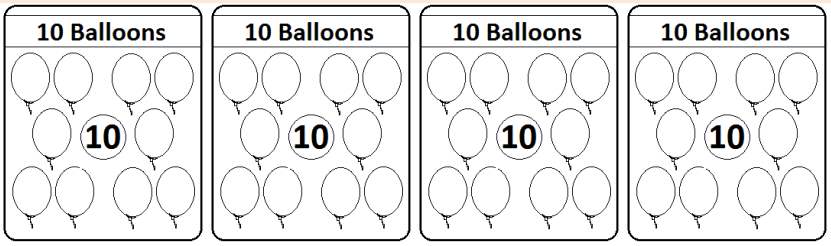

40

5) 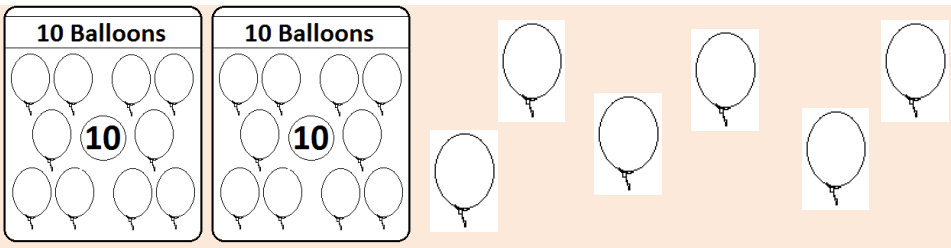

26

6) 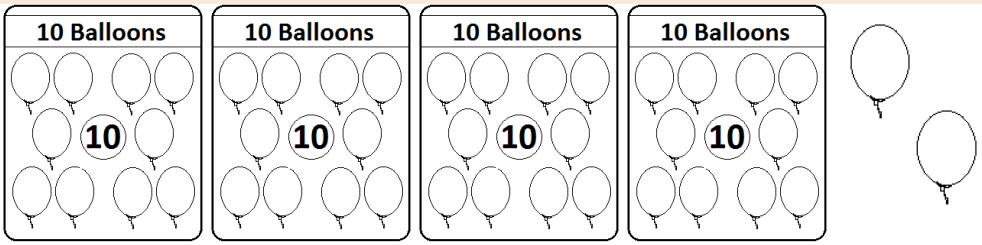

42

Copyright © MathCenter 2020