# ROMPECABEZAS: CUADRADO DE SUMAS NAVIDEÑAS

#4

Cada imagen a continuación tiene un valor que se muestra en los cuadros a continuación.

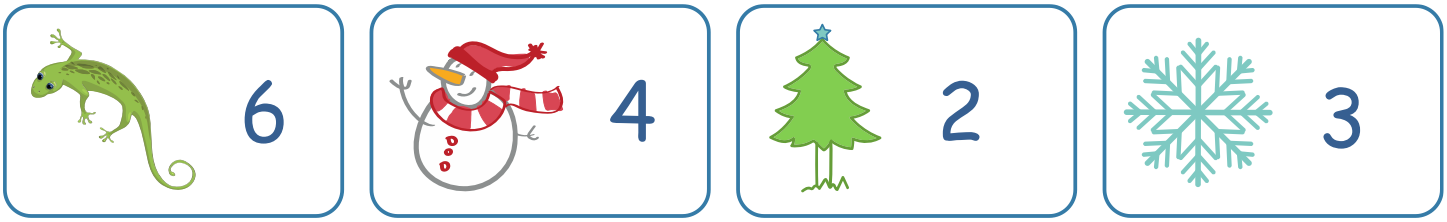


Calcula el total de cada línea horizontal y vertical del rompecabezas.

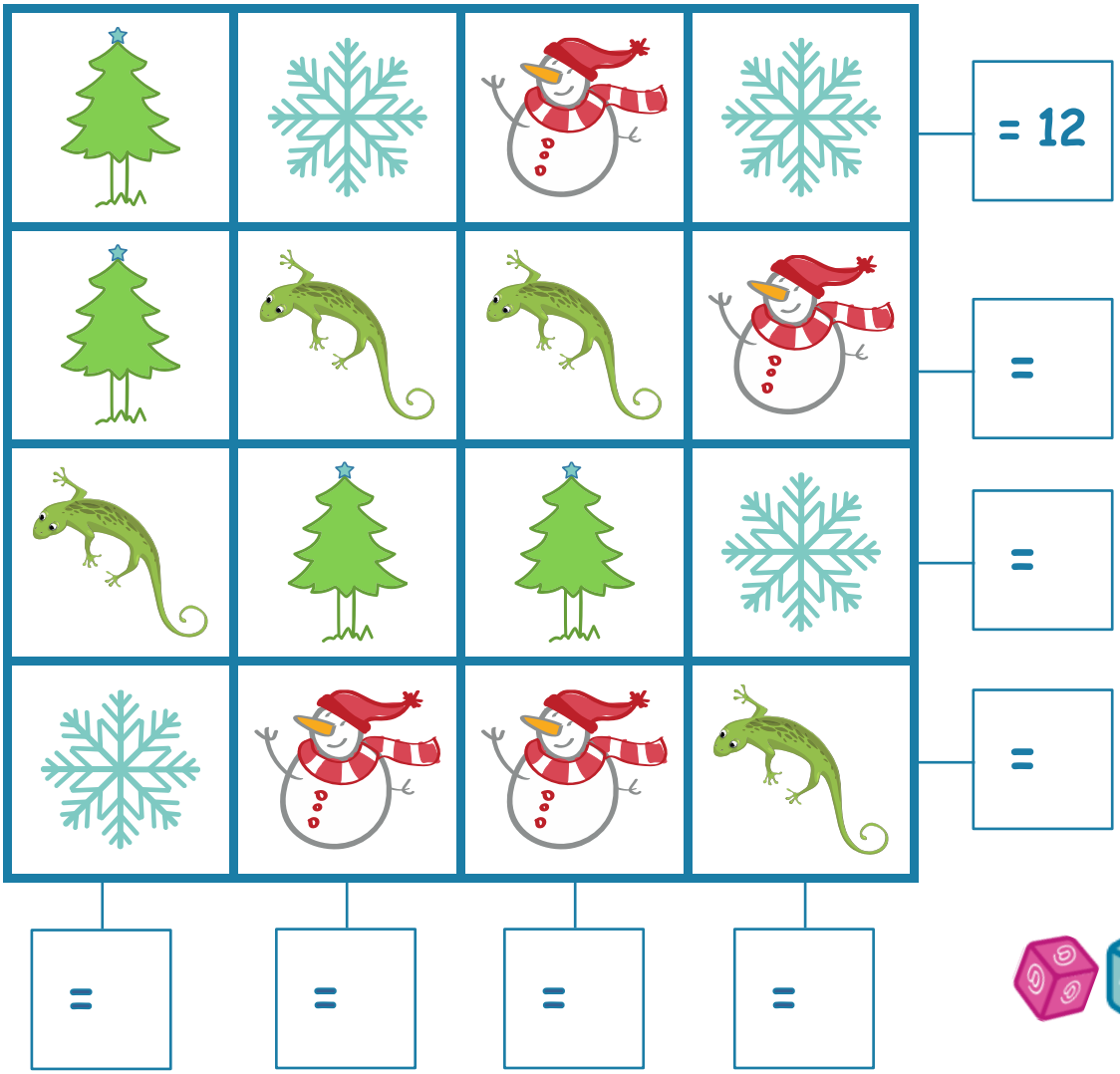




Copyright © MathCenter 2020

# ROMPECABEZAS: CUADRADO DE SUMAS NAVIDEÑAS

#4

## ·. RESPUESTAS .·

Cada imagen a continuación tiene un valor que se muestra en los cuadros a continuación.

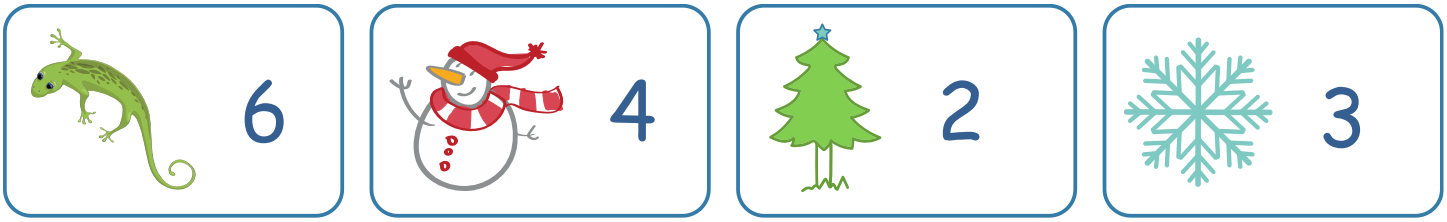


Calcula el total de cada línea horizontal y vertical del rompecabezas.

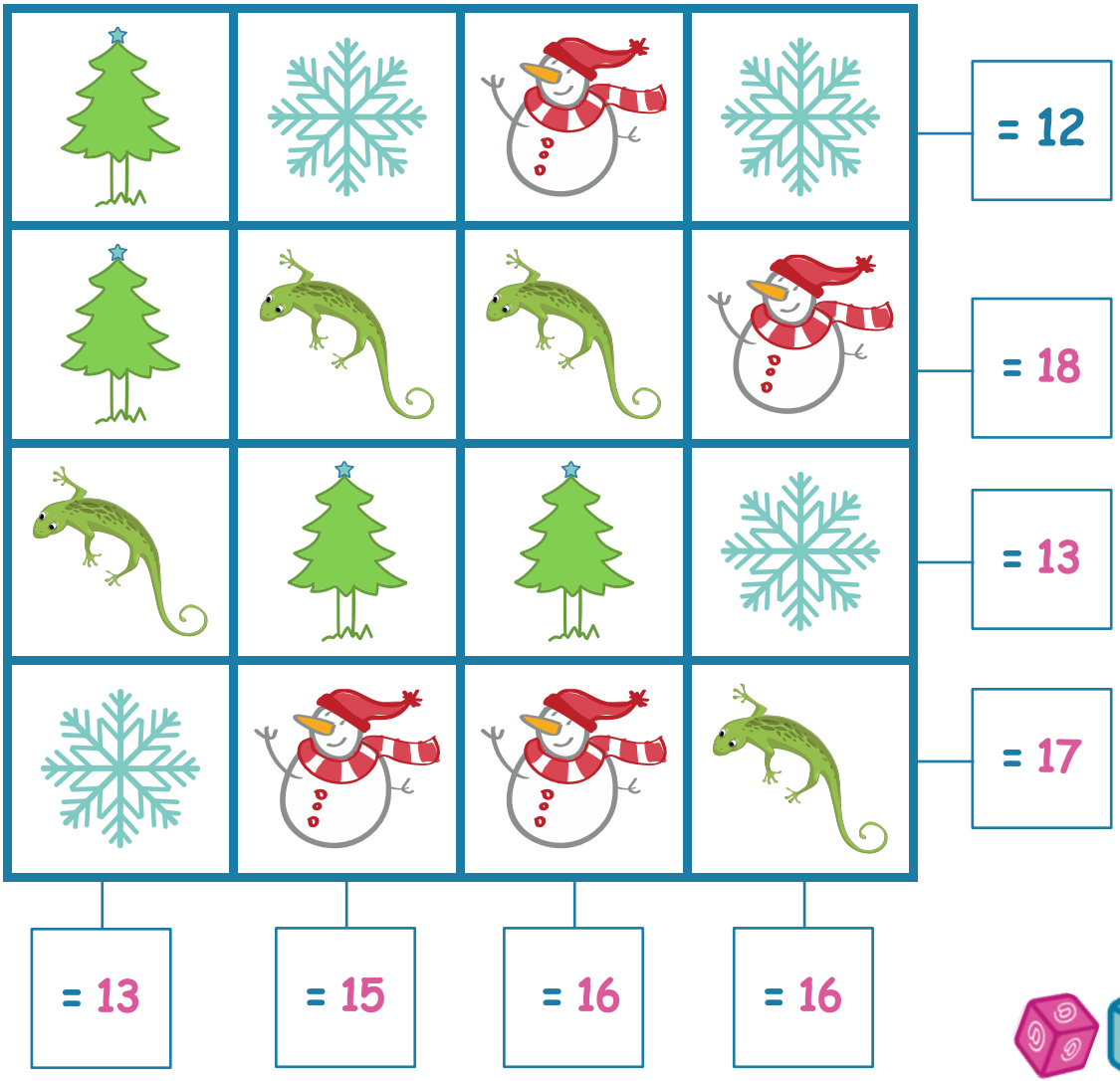



Copyright © MathCenter 2020