CONTANDO HASTA 5 - HOJA 8

Cuenta cuántos hay en cada caja.

1)	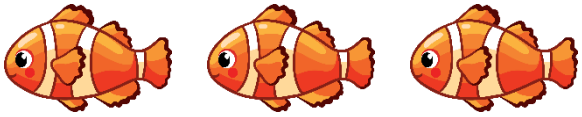	5
2)	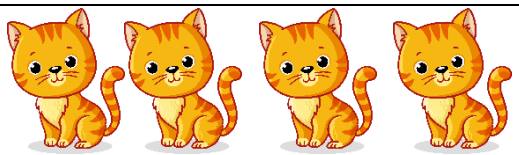	
3)	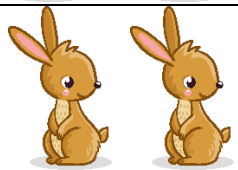	
4)	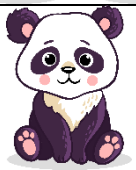	
5)	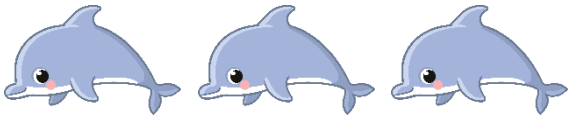	
6)	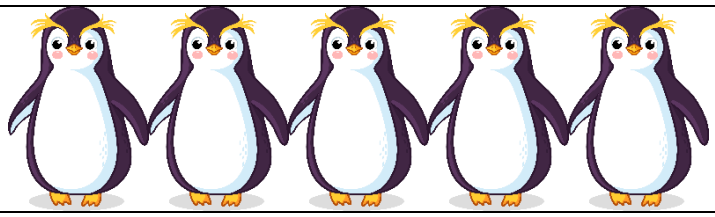	
7)	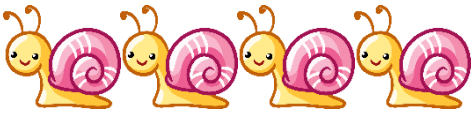	
8)	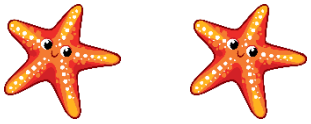	
9)	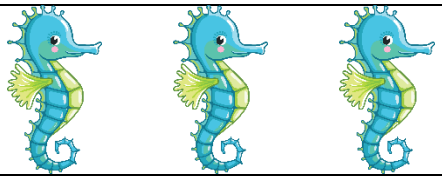	

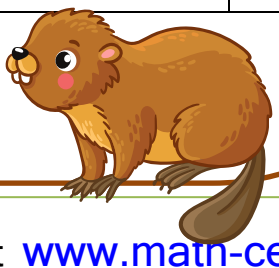

Copyright © MathCenter 2020